Guía N 10 Pensamiento matemático.
Números.

NOMBRE:
FECHA:

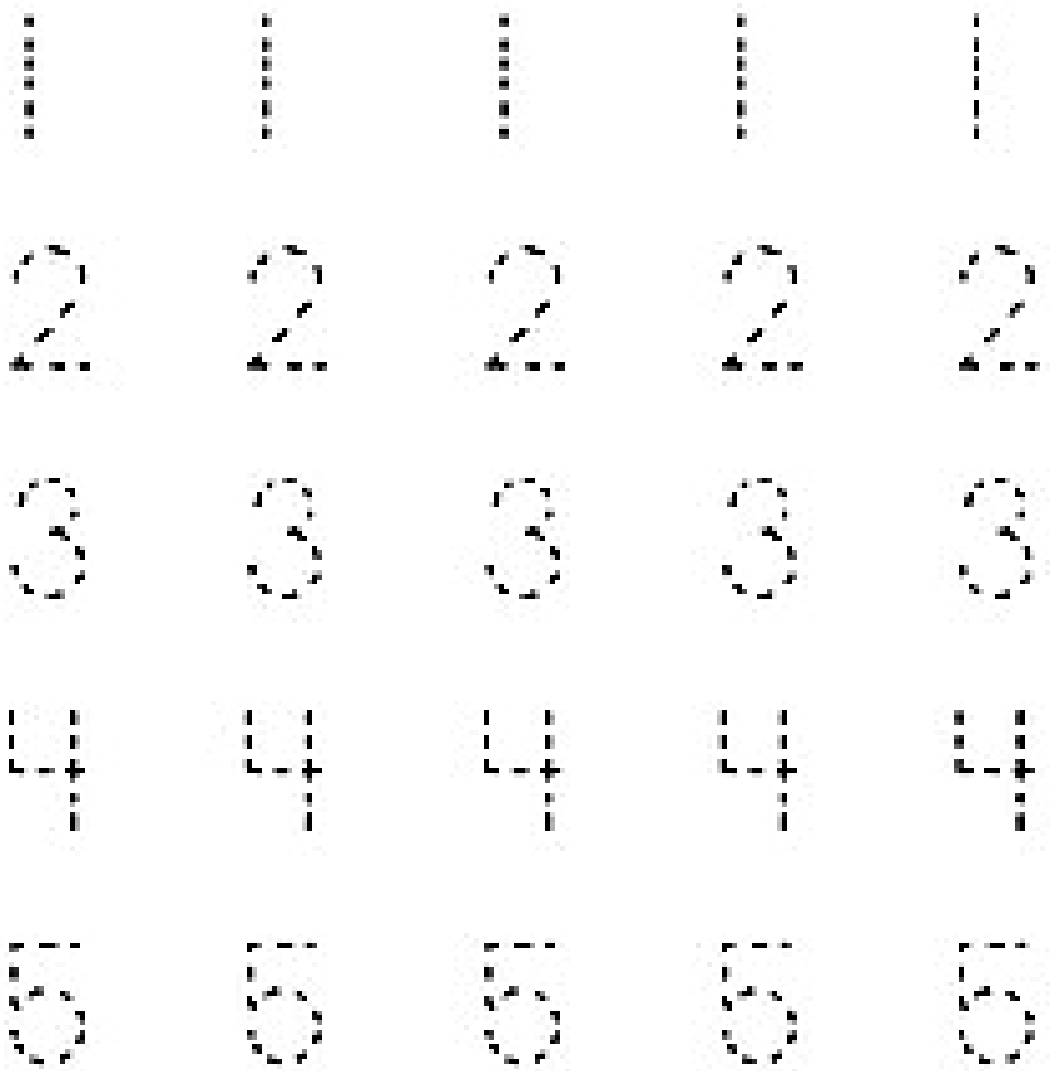

- Repasa por las líneas punteadas.

- Completa la siguiente tabla.

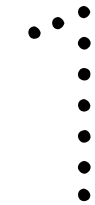					
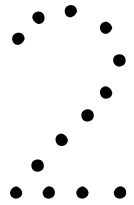					
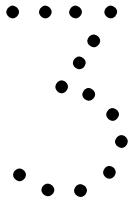					
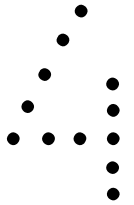					
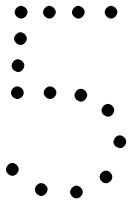					

- Dictado de números.
